الإمارات العربية المتحدة
وزارة التربية والتعليم

عام زايد
YEAR OF ZAYED

الدراسات الاجتماعية والتربية الوطنية

دليل المعلم

لفصل الدراسي الثاني

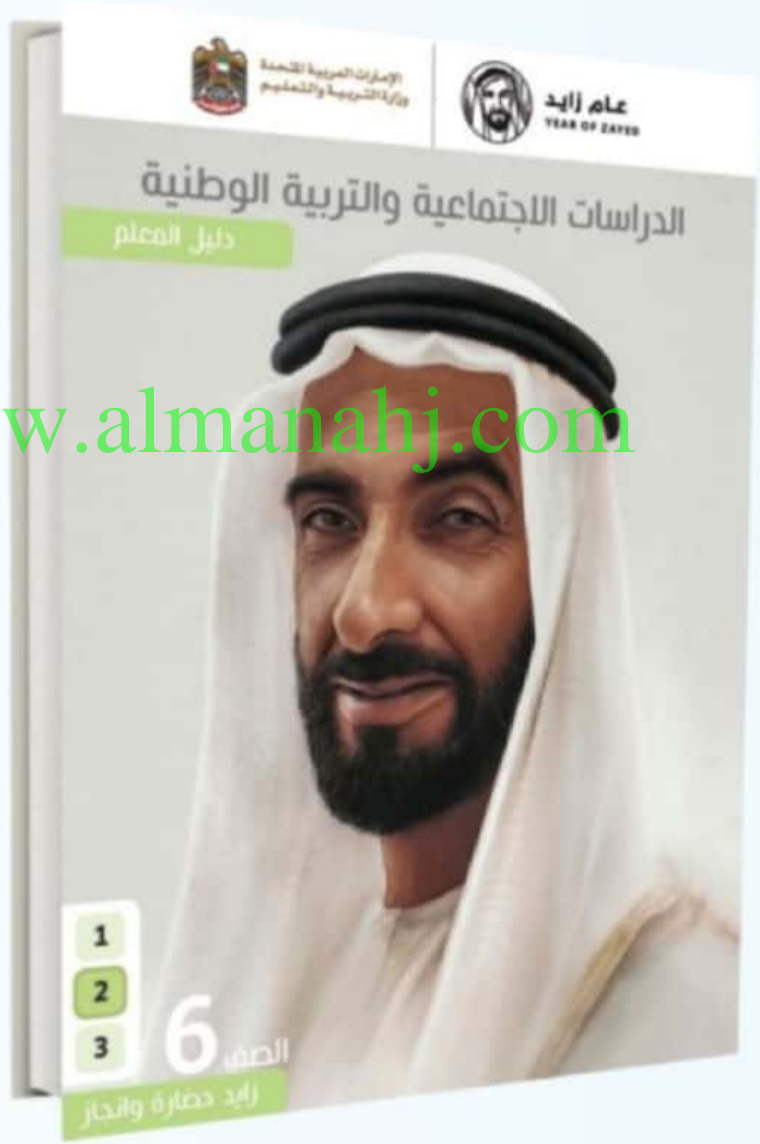

www.almanahj.com

6
لصف السادس

لطبعة الأولى
1439 - 1440 هـ / 2018 - 2019 م
حقوق لنشر ولطبع ولنسخ ولتوزيع محفوظة لوزارة لتربية ولتعليم بدولة الإمارات لعربية لمتحدة - قطاع لمناهج ولتقييم ©

Scanned by CamScanner

الفهرس

الحصة الأولى (التمهيدية) 11

4 الوحدة الأولى
الإمارات ودول آسيا

الدرس الأول: قارة آسيا 15
الدرس الثاني جمهورية الهند 22
الدرس الثالث جمهورية الصين الشعبية 32
الدرس الرابع جمهورية كوريا (الجنوبية) 43

5 الوحدة الثانية
الإمارات، تراث وتنمية

الدرس الأول رواد حضارة وانجازات 53
الدرس الثاني موروث بلادي 60
الدرس الثالث المدرسة الإماراتية 67

www.almanahj.com

حقوق الطبع ©محفوظة لوزارة التربية والتعليم – دولة الإمارات العربية المتحدة

Scanned by CamScanner

مدخل لوحدة الأولى
الإماراتُ ودولُ آسيا

الدّرسُ الأوّلُ
قارةُ آسيا

الدّرسُ الثّاني
جمهوريّةُ الهندِ

www.almanahj.com

الدّرسُ الثّالثُ
جمهوريّةُ الصّينِ الشّعبيّةِ

الدّرسُ الرّابعُ
جمهوريةُ كوريا (الجنوبيّةِ)

Scanned by CamScanner

أولًا: الفهم والاستيعاب

أولًا: أصوغ تعريفًا مناسبًا للمفاهيم والمصطلحات التالية:

- الكثافة العامة للسكان:

المجموع الكلي لعدد السكان مقسومًا على إجمالي المساحة الكلية للقارة أو الدولة.

- الإقليم:

عبارة عن رقعة من الأرض تتسم بخصائص معينة تميزها عما يجاورها من أقاليم أخرى.

- الكشوف الجغرافية:

هي محاولات الدول الأوروبية لاستكشاف مناطق جديدة على سطح الأرض، رغبة منها في التوسع واستغلال الثروات الاقتصادية.

ثانيًا: أجيب عما يلي:

- أسجل خاصتين من خصائص وملامح قارة آسيا.

1. آسيا مهد الحضارات مثل حضارة بلاد الرافدين والحضارة الهندية وحضارة شبه الجزيرة العربية.
2. مهبط الديانات السماوية الثلاث.
3. تنوع مظاهر السطح.

www.almanahj.com

- أعلل انخفاض درجات الحرارة في الشتاء في وسط قارة آسيا وعلى أطرافها الشمالية القطبية.

بسبب القارية وقلة التأثيرات البحرية وبعدها عن خط الاستواء.

- أسجل اثنين من الأسباب السياسية والعسكرية التي ساعدت على ظهور الحركة الاستعمارية في قارة آسيا.

1. الرغبة في إقامة إمبراطوريات وتحقيق الهيمنة على العالم.
2. كسب أسواق جديدة واستثمار رؤوس الأموال.

ثالثًا: استكمل المخطط الذهني التالي:

من الأقاليم المناخية والنباتية بقارة آسيا

إقليم لبحر المتوسط	حار صيفًا، وأمطاره شتوية.	البلوط
الإقليم الصحراوي الحار	حار صيفًا، وأمطاره نادرة.	النخيل
الإقليم الموسمي	أمطاره صيفية، وجاف شتاءً.	الساج
الإقليم الإستوائي	حرارته مرتفعة، وأمطاره طوال العام.	الماهوجني

حقوق الطبع ©محفوظة لوزارة التربية والتعليم – دولة الإمارات العربية المتحدة

Scanned by CamScanner

ثانيًا: مهارات التفكير

- أستعرض قيمة السلام وأهميته في العالم.

  تترك الإجابة للمتعلم.

- أحدد على خريطة قارة آسيا أهم الدول الصناعية:

  اليابان - الصين - تايوان - الهند - تايلند - ماليزيا - أندونيسيا .

ثالثًا: لمسة ابتكارية

- في ظل ما ينتظر كوكبنا من تحولات في الأنماط الحياتية والخدمات الحكومية والتكنولوجيا الرقمية والذكاء الاصطناعي أجب عما يلي: أي من المهن مستقبلية ترى نفسك فيها ضع خطواتك لتحقيقها.

  تترك الإجابة للمتعلم.

www.almanahj.com

حقوق الطبع ©محفوظة لوزارة التربية والتعليم – دولة الإمارات العربية المتحدة

Scanned by CamScanner

أسئلة التقويم

أولًا: الفهم والاستيعاب

◊ أجيب عمّا يأتي:

⊙ أصوغ تعريفًا مناسبًا للمفاهيم ولمصطلحات الآتية:

- الشرق الأقصى مصطلح جغرافي شاع استخدامه للإشارة إلى دول شرق آسيا.
- الأنشطة البشرية: الأعمال التي يمارسها السكان بأشكالها المختلفة.
- الانفجار السكاني: زيادة أعداد السكان زيادة كبيرة مقارنة مع الموارد المتاحة.

⊙ أسجل بعض النتائج التي تترتب على قيام الحضارات وكثرة السكان في الهند.

- تحقيق لتطور الحضاري ونشوء الحضارات العريقة.
- الضغط على الموارد المختلفة.

⊙ أكتب ما يدلل على العلاقات الوثيقة والروابط المشتركة بين دولة الإمارات العربية المتحدة وجمهورية الهند:

- التبادل التجاري.
- العلاقات الاقتصادية.
- تبادل الزيارات بين رؤساء الدولتين.

www.almanahj.com

◊ أختار الكلمة التي لا تنتمي، أضع أسفلها خطًا:

⊙ أ. الأبقار ب. الأغنام ج. الأبل د. النمور

⊙ أ. النفط ب. الفحم ج. الغاز الطبيعي د. الرياح

◊ أفكر، وأفسر الآتي:

⊙ استخدام بعض الحيوانات في تنشيط السياحة في الهند.

لأن الهند غنية بالغابات وأنواع الحيوانات الفريدة التي يمكن الاستفادة منها لدعم السياحة ورفع الناتج المحلي وزيادة الدخل.

⊙ تعاني الهند من انخفاض الدخل السنوي للفرد رغم النمو الاقتصادي فيها.

بسبب الزيادة الكبيرة جدًا في عدد السكان.

⊙ سقوط الأمطار على الهند صيفًا:

بسبب مرور الرياح الموسمية فوق المسطحات المائية الكبرى وتشبعها بالرطوبة الجوية.

حقوق الطبع ©محفوظة لوزارة التربية والتعليم – دولة الإمارات العربية المتحدة

Scanned by CamScanner

ثانيًا: مهارات التفكير

◊ أقارن بين صادرات دولة الإمارات العربية لمتحدة وصادرات الهند:

من صادراتِ				
	دولةِ الإماراتِ العربيةِ لمتحدة	النفط	الغاز الطبيعي	التمور
	جمهوريةُ الهندِ	المعدات	لمجوهرات	الكيماويات

◊ أسجل حقيقة واحدة توضح العلاقة بين دولة الإمارات العربية لمتحدة وجمهورية الهند.

ترتبط الهند والإمارات بعلاقات اقتصادية وتجارية قديمة.

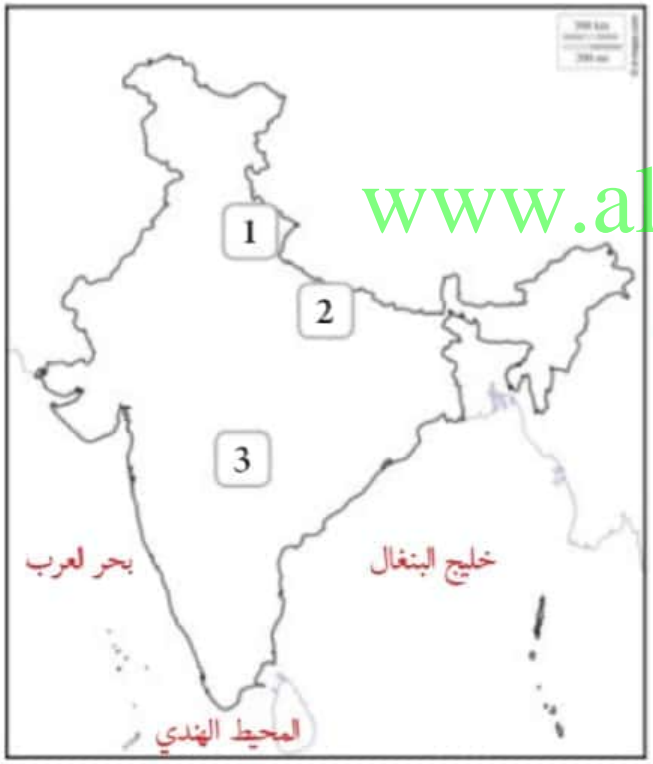

◊ من خلال خبراتي السابقة وملاحظة الخريطة، أجيب:

⊙ أحدد دلالات الأرقام الموجودة عليها:

1. جبال: الهيمالايا
2. سهول: الهند الشمالية
3. هضبة: هضبة الدكن

www.almanahj.com

⊙ ستنتج أثر جبال الهيمالايا مناخيًا على الهند.

حاجز طبيعي بين الهند والصين، وحاجز مناخي يحمي الهند من رياح وسط آسيا الباردة.

⊙ أحدد لمسطحات المائية التي تطل عليها جمهورية الهند.

1. خليج البنغال
2. بحر العرب
3. المحيط الهندي

حقوق الطبع ©محفوظة لوزارة التربية والتعليم – دولة الإمارات العربية لمتحدة

Scanned by CamScanner

ثالثًا: لمسة إبداعية

- اقترح مشروعًا اقتصاديًا يسهم في تعزيز العلاقات التجارية والاقتصادية بين دولة الإمارات العربية المتحدة وجمهورية الهند حسب معطيات الجدول:

اسم المشروع	ما يراه المعلم مناسبًا
مقومات المشروع	
الهدف من المشروع	
الجانب الإبداعي للمشروع في حال تم تنفيذه	

- تخيل نفسك مخططًا اقتصاديًا، ما مقترحاتك الإبداعية التي يمكن أن تقدمها لجمهورية الهند لمواجهة مشكلة الانفجار السكاني بالهند.

المقترح: مقترحًا يتضمن فكرة إبداعية مثل (تطوير التعليم وزيادة الوعي الثقافي، إلى جانب تبني المشاريع الاستثمارية القائمة على استخدام أحدث التقنيات والتي تساعد في إعادة استثمار الموارد.....)

www.almanahj.com

حقوق الطبع © محفوظة لوزارة التربية والتعليم – دولة الإمارات العربية المتحدة

Scanned by CamScanner

أسئلة التقويم

أولًا: الفهم والاستيعاب

◊ أفسر الآتي:

- تفاوت لوقت بين المناطق الواقعة في غرب الصين والمناطق الواقعة في شرقها.

بسبب اتساع وامتداد الصين على 5200كم من الغرب للشرق، وعلى خطوط طول عديدة يبلغ عددها 60 خط طول.

- أهمية هضبة التبت.

تعد أعظم هضاب العالم مساحة وأكثرها ارتفاعًا، حيث يزيد ارتفاعها أحيانًا عن 5000م ومنها تنبع مجموعة من الأنهار مثل هوانجو و يلجستي في الصين.....

- تنامي العلاقات الإماراتية الصينية منذ الزيارة التي قام بها الشيخ زايد -رحمه الله- للصين عام 1990م.

رغبة البلدين ونظرة دولة الإمارات العربية المتحدة إلى الصين باعتبارها حليفًا استراتيجيًا وطرفًا أساسيًا في معادلة تحقيق الانتعاش الاقتصادي والاستقرار والاستثمار الأمثل لمواردها.

◊ ألخص في نقاط مظاهر تطور العلاقات التي شهدتها دولة الإمارات العربية لمتحدة وجمهورية الصين الشعبية.

تترك الإجابة للمتعلم.

www.almanahj.com

◊ أقارن بين الإقليم الصيني والإقليم الموسمي المداري وفق الجدول الآتي:

وجه المقارنة	الإقليم الصيني	الإقليم الموسمي المداري
الجهات التي يسود فيها	يسود إلى الشمل من المناخ الموسمي	يسود في جنوب الصين وتنمو فيه الغابات الموسمية المدارية التي من أهم أشجارها الساج
نوع النبات الطبيعي	تنمو فيه الغابات التي من أهم أشجارها الزان	تنمو فيه الغابات الموسمية المدارية التي من أهم أشجارها الساج

◊ أوظف الأطلس الإلكتروني، ولتخلص من خريطة جمهورية الصين الصماء دلالات الأرقام التالية:

1. دولة مجاورة من جهة الشمال.

منغوليا.

2. عاصمة جمهورية الصين الشعبية.

بكين.

حقوق الطبع ©محفوظة لوزارة التربية والتعليم – دولة الإمارات العربية المتحدة

Scanned by CamScanner

3 مسطح مائي.
بحر الصين الشمالي.
4. إقليم مناخي.
تترك الإجابة للمتعلم.

◊ أمثل بيانيًا بطريقة الأعمدة لنسب التي تمثلها مظاهر لسطح الرئيسة الثلاث في الصين (الجبال، الهضاب، السهول) (تترك الإجابة للمتعلم)، أستخلص حقيقة واحدة من الرسم.
من مثل: تعد السلاسل الجبلية أكثر مظاهر السطح انتشارًا، وتشكل حوالي 32% من مساحة الصين.

◊ ألاحظ خريطة الثروة المعدنية ومصادر الطاقة في الصين وأجيب عن الآتي:
- أفسر توفر جميع أنواع المعادن ومصادر الطاقة في الصين؟
اتساع مساحة الصين وامتداها الشاسع.
- أستخلص أبرز المعادن ومصادر الطاقة التي تنتجها الصين؟
مثل القصدير والتنجستن والحديد.
- أبحث في مصادر التعلم المختلفة عن أهم المنتجات الصينية الموجودة في أسواق دولة الإمارات العربية المتحدة.
تترك الإجابة للمتعلم.

www.almanahj.com

◊ ألاحظ خريطة جمهورية الصين، ثم أجيب عن الآتي:
- أحدد على الخريطة المسطحات المائية التي تطل عليها جمهورية الصين.
تترك الإجابة للمتعلم.
- أكتشف دولة واحدة تجاور الصين من جهة:
1. الجنوب: فيتنام.
2. الغرب: روسيا الاتحادية - الهند - باكستان.
- أجد مجموع عدد دوائر العرض وخطوط الطول التي تمتد عليها جمهورية الصين الشعبية.
دوائر العرض 35
خطوط الطول 60

حقوق الطبع ©محفوظة لوزارة التربية والتعليم – دولة الإمارات العربية المتحدة
Scanned by CamScanner

◊أصنف الظاهرات الجغرافية الواردة في خريطة الصين وفق الجدول الآتي: (قبل التصنيف لصحيح)

سلاسل جبلية	الهضاب	السهول الرسوبية	أحواض الأنهار
كون لون	التبت	اليلجستي	هوانجهو
الهيمالايا	منغوليا الداخلية	سكيانغ	

ثانيًا: مهارات لتفكير

⊙ تعد الصين دولة موحدةمتعددة القوميات، ويتكلم الصينيون لغات عديدة إلا أنهم يستخدمون لغةمكتوبة موحدة هي أهم مقومات الوحدة الثقافية في الصين وبلغت نسبة الزيادة السكانية في الصين0,6 % نتيجةتبني الحكومة الصينية سياسة لطفل الواحد في أواخر السبعينات من القرن الماضي.

• أتوقع أبرز النتائج لمترتبة على تبني الحكومة الصينية سياسة لطفل الواحد؟

من مثل: تراجع نسبة النمو الطبيعي للسكان.....

• أكتب توقعًا واحدًا يمكن أن يتحقق من الشراكة الثنائية القائمة على استراتيجية حزام واحد، طريق واحد.

www.almanahj.com

تترك الإجابة للمتعلم.

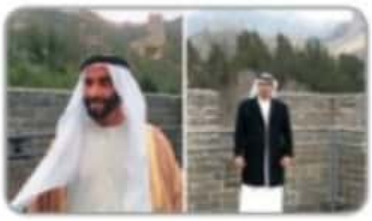

⊙ أتأمل الصورتين، وأكتب جملةأعبر فيهاعن مشاعر وفاء دولة الإمارات قيادة وشعبًاللمغفور له بإذن الله الشيخ زايد بن سلطان آل نهيان -رحمه الله.

تترك الإجابة للمتعلم.

ثالثًا: لمسة ابتكارية

⊙ أختار أحد المهمات الآتية: (للمتعلم)

• أصمم بالتعاون مع مجموعتي عبر موقع(Blogger.com) مدونةإلكترونية تحوي صورًا من البلدين ونماذج للعلاقات الثنائية الاقتصادية بين دولة الإمارات العربية المتحدة وجمهورية الصين الشعبية. ثم أشاركها مع زملائي.

• أصمم تقريرًاإلكترونيًا حول استحداث دولة الإمارات العربية المتحدة لوزارة الذكاء الاصطناعي وأشاركه مع زملائي.

• أعد تقريرًا حول إطلاق المدرسة الإماراتية اللغة الصينية في مناهجها للمرة الأولى. بعنوان "محتوى عالمي يحاكي المستقبل"

حقوق الطبع ©محفوظة لوزارة التربية والتعليم – دولة الإمارات العربية المتحدة

Scanned by CamScanner

أسئلة التقويم

أولًا: الفهم والاستيعاب

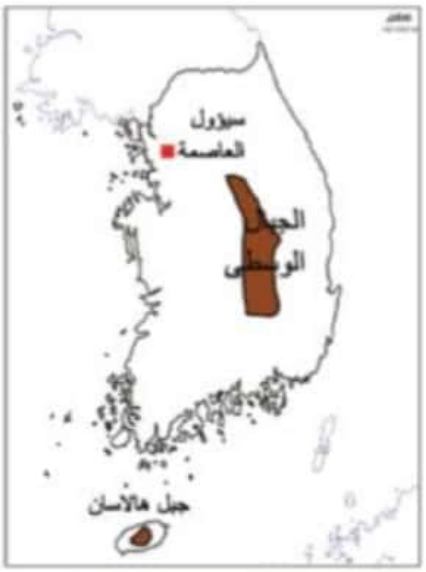

◊ ألاحظ الخريطة التي أمامي، ثم لمستخدم مهاراتي الفنية في تحديد وتلوين (الجبال الوسطى -جبل هالاسان - العاصمة):

◊ ألاحظ الجدول، ثم أجيب:

نمو الصادرات	النسبة
نمو صادرات كوريا للإمارات في عام2014م	%26
نمو الصادرات الكورية للإمارات من السيارات في عام2014م	%18

⊙ أفسر زيادة الصادرات إلى دولة الإمارات العربية لمتحدة.

تترك الإجابة للمتعلم.

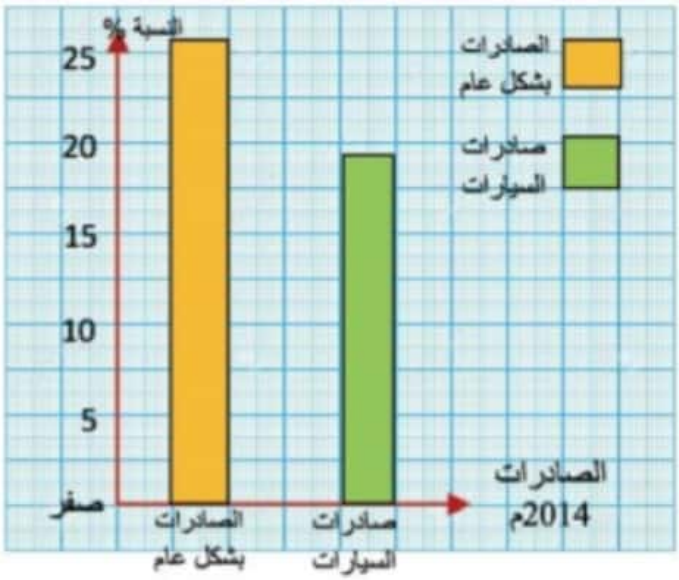

⊙ أمثل بيانيًا على الرسم التالي نسبة الصادرات بشكل عام ونسبة الصادرات من السيارات إلى دولة الإمارات العربية لمتحدة.

www.almanahj.com

حقوق الطبع ©محفوظة لوزارة التربية والتعليم – دولة الإمارات العربية المتحدة

Scanned by CamScanner

ثانيًا: مهارات التفكير

◊ أجيب عن الأسئلة التالية بما يناسب:

⊙ أسجل العوامل التي أثرت في قوة اقتصاد جمهورية كوريا.
- دخول جمهورية كوريا عصر التكنولوجيا الصناعية في الثمانينات.
- التقارب والتواصل بين الشعب الكوري والحكومة.

⊙ أفسر اتساع المساحة المزروعة بالأرز في جمهورية كوريا.
يعد الأرز المحصول الأول.

⊙ أستنتج سبب نمو محصول الزيتون في جمهورية كوريا.
ملائمة المناخ لزراعة الزيتون.

⊙ أتوقع الإجراءات التي اتبعتها جمهورية كوريا للتغلب على الفقر الذي كان يعيشه شعبها.
تترك الإجابة للمتعلم (يقبل التوقع الصحيح).

⊙ أكتشف أبرز مظاهر اهتمام حكومة كوريا بالسياحة.
- وفرت كافة الخدمات للسياح مثل المطاعم ومراكز التسوق.
- اهتمت بالتقنيات والجودة العالية في مجال الطب.

⊙ أفسر سبب توجه دولة الإمارات العربية المتحدة للاستفادة من استخدام الطاقة النووية السلمية.
- توفير ما يصل إلى ربع احتياجات دولة الإمارات من الكهرباء الصديقة للبيئة.
- دعم النمو الاقتصادي في الدولة وتحقيق التطور لمجتمعنا على مدى السنوات المقبلة

⊙ أوضح وجهة نظري الشخصية حول استخدام الطاقة النووية للأغراض السلمية.
أوافق؛ لأنها ستوفر حاجات الدولة والسكان من الطاقة الكهربائية كذلك طاقة صديقة للبيئة.

⊙ أكمل الجدول التالي بما سنناسب:

	السلع والبضائع التي تصدرها أو تستوردها دولة الإمارات من كوريا
تصدر	النفط الخام والمنتجات البترولية - الألمنيوم والغاز
تستورد	السيارات - أجهزة الاتصال المحمول - الالكترونيات - المنسوجات

ثالثًا: لمسة ابتكارية

⊙ أفكر وأستنتج أسباب اختيار موقع براكة لإقامة المفاعل النووي السلمي فيه.
1. البعد عن المناطق السكنية.
2. توفر موارد المياه والقدرة على تخفيف الآثار البيئية.
3. القرب من مرافق البنية التحتية للصناعة والنقل.

www.almanahj.com

حقوق الطبع © محفوظة لوزارة التربية والتعليم – دولة الإمارات العربية المتحدة

Scanned by CamScanner

مدخل لوحدة الثانية
الإماراتُ، تراثٌ وتنميّةٌ

الدّرسُ الأوّلُ

زايدٌ.. حضارةٌ وإنجازاتٌ

الدّرسُ الثّاني

موروثُ بلادي

www.almanahj.com

الدّرسُ الثّالثُ

المدرسةُ الإماراتيّةُ

Scanned by CamScanner

أولاً: الفهم والاستيعاب

◊ أجيب عمّا يأتي:

⊙ كيف أثرت البيئة الصحراوية في شخصية الشيخ زايد -رحمه الله.

اكتسب الشيخ زايد -رحمه الله- القيم الأصيلة في بيئته البدوية التي رسخت فيه البساطة والمودة والصفات الإنسانية.

⊙ أسجل أبرز جهود الشيخ زايد -رحمه الله- في مجال التنمية الزراعية.

1. تهيئة العديد من الأراضي وحرثها، ومد شبكات الري الحديثة فيها، وقامت الدولة بزراعتها بأشجار صحراوية قادرة على تحمل ملوحة التربة وحرارة الجو.
2. استخدام الطرق الحديثة في الري وتوفير الأسمدة العضوية، وبالإضافة إلى ذلك تم توزيع الأراضي الزراعية على المواطنين بالمجان، مع توفير الدعم اللازم لهم بأنواعه عن طريق حفر الآبار وإنشاء الأحواض والبيوت البلاستيكية.
3. استقدام المهندسين والعمال، ولم تبخل دولة الإمارات العربية المتحدة في أي شيء يساعد في نشر الرقعة الخضراء في أراضي الدولة.

⊙ أقدم مثالين اثنين على الأعمال الإنسانية التي قدمتها دولة الإمارات العربية لمتحدة لدول العالم.

- انشاء ضاحية الشيخ زايد بمدينة القدس.
- تمويل صندوق أبوظبي للإنماء الاقتصادي العربي لمشروعات الكهرباء بالدول العربية.
- لدعم المادي لأنشطة ومشاريع منظمة اليونيسيف.
- قدمت مؤسسة الشيخ زايد بن سلطان آل نهيان للأعمال الخيرية والإنسانية المساعدات للمتضررين من المجاعة ومنكوبي الكوارث الطبيعية.

www.almanahj.com

⊙ أوضح وفق الجدول:

الرياضات التي مارسها واهتم بها	• الفروسية • الصيد بالصقور • الرماية
الفوائد لمكتسبة منها	• القوة والفروسية والبطولة • الصبر • الدقة والثقة لتمكن من تحقيق الهدف

حقوق الطبع ©محفوظة لوزارة التربية والتعليم – دولة الإمارات العربية المتحدة

Scanned by CamScanner

ثانيًا: مهارات التفكير

◊ أكتب سببًا واحدًا لكل مما يأتي:

البيان / الموضوع	السبب
حب وتقدير أبناء دولة الإمارات العربية المتحدة للشيخ زايد (طيب الله ثراه)	يترك للمتعلم كتابة اي سبب مناسب، بمتابعة المعلم
افتتاح جامعة الإمارات العربية لمتحدة	لتكون جامعة ذات هوية وطنية ومصدر اشعاع حضاري للفكر والثقافة والعلوم.

◊ أرسم مخططًا ذهنيًا للخطوات التي سوف أقوم بها لتحويل جزء من ارض المدرسة إلى ارض منتجة للمحاصيل الزراعية.

يترك للمتعلم اختيار المخطط الذهني والمحتوى المناسب، بمتابعة المعلم.

◊ أحدد على الخريطة الصماء لدول مجلس التعاون الخليجي.

تترك الإجابة للمتعلم.

www.almanahj.com

ثالثًا: لمسة ابتكارية

⊙ أفكر وأسجل .. كيف اقتدي بالشيخ زايد بن سلطان آل نهيان -رحمه الله؛ لأسهم في تحقيق الريادة لدولتي الحبيبة.

تترك الإجابة للمتعلم.

⊙ أختار احد المهام التالية، وأقوم بتنفيذها:

يترك للمتعلم اختيار المهام والإجابة عليها الإجابات المناسبة بمتابعة المعلم.

حقوق الطبع ©محفوظة لوزارة التربية والتعليم – دولة الإمارات العربية المتحدة

Scanned by CamScanner

أسئلة التقويم

أولًا: الفهم والاستيعاب

◊ أصوغ بأسلوبي تعريفًا مناسبًا للمفاهيم الآتية:

- الموروث:
  هو خلاصة ما خلفته الأجيال السالفة للأجيال الحالية.
- الخطار:
  الزوار من خارج البلدة التي يسكنها لمستضيف.

◊ أجيب عما يلي:

- أوضح أبرز العوامل المؤثرة في تشكيل موروث الأمم والشعوب.
  الإنسان - الأمن والاستقرار - الطبيعة.
- أفسر اهتمام قيادتنا الرشيدة بالموروث الشعبي.
  لتتعرف الأجيال الحالية والمقبلة على ماضيها الذي انطلقت منه وتتمسك بأصالته.

◊ أسجل أنواع الحرف التقليدية وفق الصور المرفقة:

www.almanahj.com

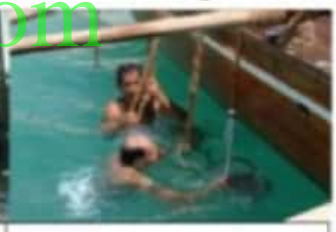	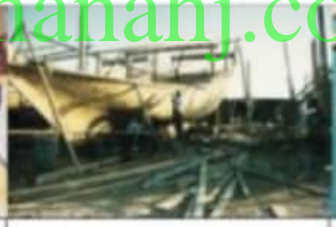	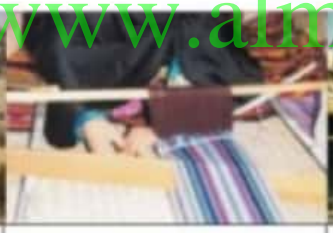	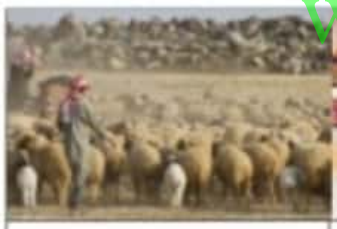
الغوص على اللؤلؤ	صناعة السفن	صناعة السدو	الرعي

◊ أستكمل بناء لمخطط الذهني التالي:

أنواع التراث

- التراث المادي
  مثل:
  - المباني التراثية
  - القطع الأثرية
  - الرسوم
- التراث المعنوي
  مثل:
  - الأمثال الشعبية
  - الشعر
  - القصص

حقوق الطبع ©محفوظة لوزارة التربية والتعليم – دولة الإمارات العربية المتحدة

Scanned by CamScanner

ثانيًا: مهارات التفكير

◊ أوضح دوري في المحافظ على الموروث الشعبي.

تترك للمتعلم للتعبير عن دورة في الحفاظ على الموروث، وتعزز الإجابات الصحيحة.

◊ أصف بكلماتي معبرة الحياة في شهر رمضان المبارك قبل وأثناء الإفطار.

تترك الإجابة للمتعلم، وتعزز الإجابات الصحيحة.

◊ أستكمل بيانات الجدول الآتي والذي يمثل الأمثال الشعبية الإماراتية:

المثل الشعبي	معناه
(اللي ما يعرف لصقر يشويه)	يقال هذا المثل عندما لا تعرف الشي الذي تملكه
(منم علش بالحيلة مات بالفقر)	يضرب هذ المثل لمن يعامل الناس معاملة سيئة ويغش زبائنه فيعيش منبوذًا معدمًا ويتجنبه الناس في معاملاتهم.

ثالثًا: لمسة ابتكارية

مهارة للمتعلم.

www.almanahj.com

حقوق الطبع ©محفوظة لوزارة التربية والتعليم – دولة الإمارات العربية المتحدة

Scanned by CamScanner

أولًا: الفهم والاستيعاب

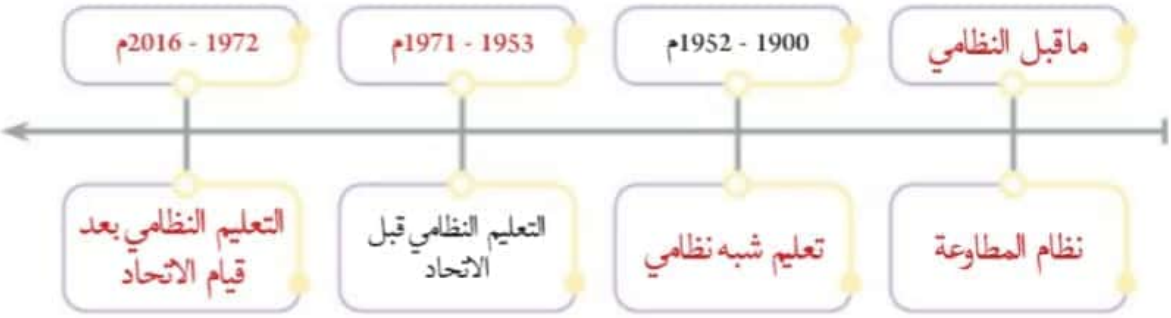

◊أستكمل لمخطط الزمني التالي الذي يبين مراحل التعليم في دولة الإمارات العربية لمتحدة:

◊أحدد على خريطة دولة الإمارات العربية لمتحدة الصماء مواقع المدارس التي تقع في كل إمارة:

تترك الإجابة للمتعلم.

ثانيًا: مهارات لتفكير

◊أكمل الجدول التالي بكتابة المرتبة التي احتلتها دولة الإمارات العربية لمتحدة عالميًا:

www.almanahj.com

م	المجال	المرتبة العالمية
1	ثقة الشعب في السياسيين	2
2	ريادة الأعمال	19
3	التملك الإجتماعي	7
5	قلة انتشار الجريمة لمنظمة	2

◊أعدد سمات طالب المدرسة الإماراتية؟

السمات الشخصية: (محب لوطنه وقيادته / أصيل / منفتح على الآخر/ واثق بنفسه / شغوف للمعرفة / قيادي / المعرفة /منخرط في مجتمع المعرفة بأبعادها التقليدية والمعاصرة).

المهارات: (مبدع /متمكن من المهارات التكنولوجيةمفكر وناقد / متعاون / متواصل).

ثالثًا: لمسة ابتكارية

⊙ أقدم اثنين من المقترحات التي يمكن أن تسهم في تطوير المدرسة الإماراتية والوصول بها إلى مصاف العالمية.

يقبل أي مقترح تطويري يراه لمعلم مناسبًا.ثالثًا: لمسة ابتكارية

حقوق الطبع ©محفوظة لوزارة التربية والتعليم – دولة الإمارات العربية لمتحدة

Scanned by CamScanner